Obojživelníci a plazi – pracovní list

Členové pracovní skupiny		

1.

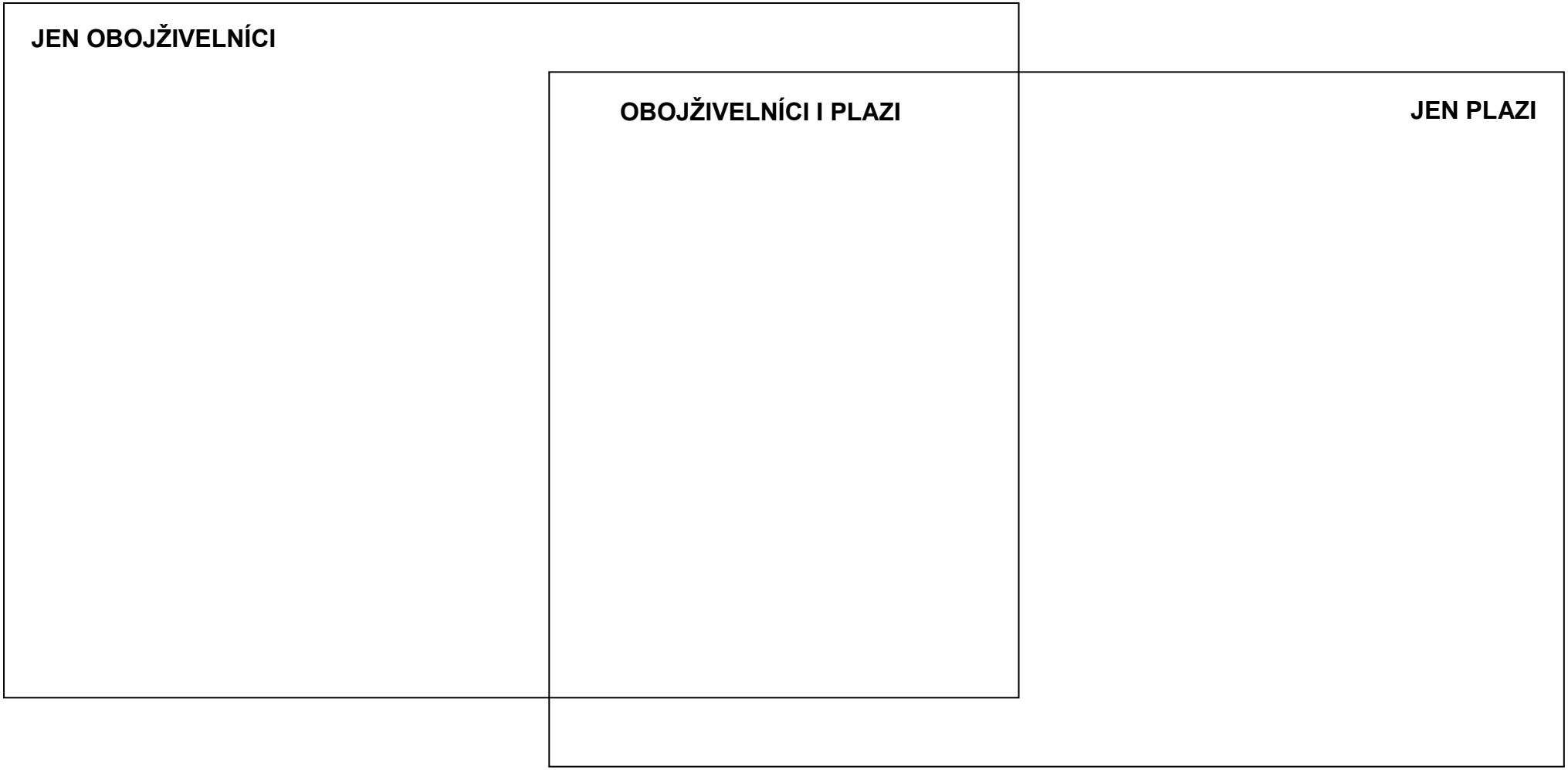

úkol – zpracování Vennova diagramu shod a rozdílů mezi plazy a obojživelníky – práce se studijními texty

2. úkol – vlastnosti obojživelníků a plazů

Následující vlastnosti přiřaďte správné skupině – pozor na to, že některá vlastnost může být společná oběma skupinám (třídám) – [O = obojživelníci, P = plazi]

1	holá kůže se žlázami		**7**	proměnlivá teplota těla		**13**	srdce 2 předsíně a 2 komory	
2	suchá šupinatá kůže		**8**	larvální stádium		**14**	srdce 2 předsíně a 1 komora	
3	vlhká kůže		**9**	možný jed v kůži		**15**	část vývoje ve vodě	
4	kožovitý obal vajíček		**10**	4 prsty na přední noze		**16**	nemají hlasové ústrojí	
5	vajíčka v rosol. obalu		**11**	kloaka		**17**	nemají žebra	
6	kožní dýchání		**12**	možné jedové zuby		**18**	časté resonátory	

3.

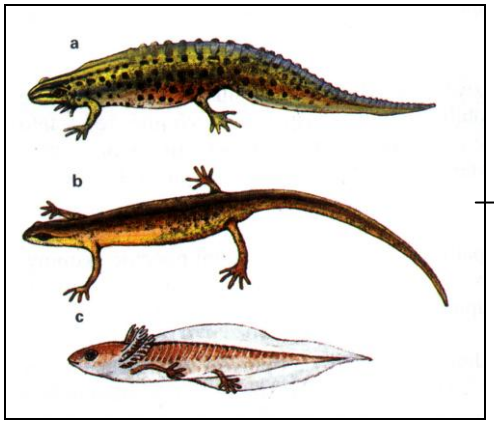

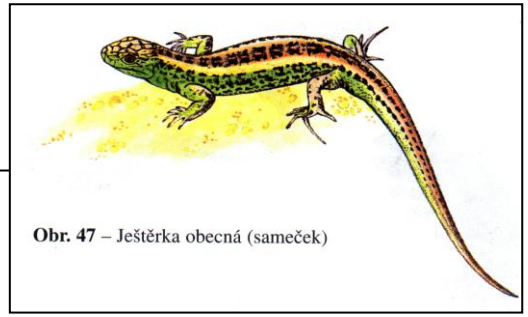

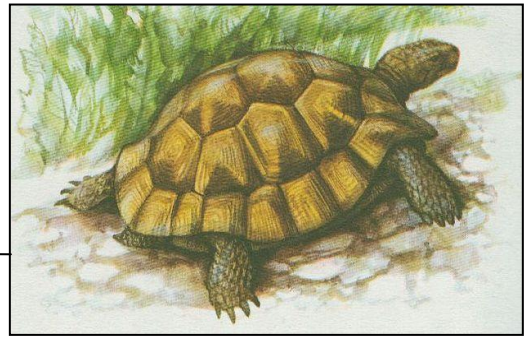

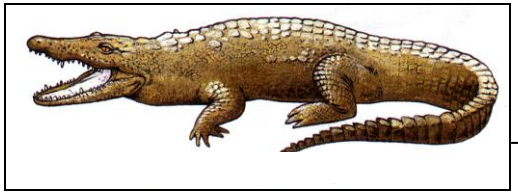

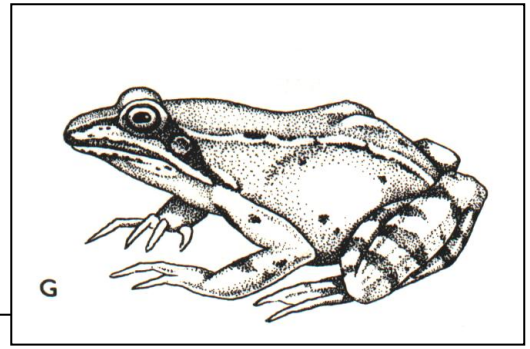

úkol – zařaďte do správné skupiny (O/P + bližší zařazení)

4. úkol – roztřídění obojživelníků a plazů v české krajině

obojživelníci ocasatí	obojživelníci žáby	plazi šupinatí - ještěři	plazi šupinatí - hadi	plazi želvy	plazi krokodýli	plazi hatérie

Nabídka:

ropucha (3 druhy), želva (1 druh), užovka (4 druhy), skokan (6 druhů), čolek (7 druhů), rosnička (1 druh), zmije (1 druh), blatnice (1 druh), ještěrka (4 druhy), mlok (1 druh), kuňka (2 druhy), slepýš (1 druh)

5. úkol – jaký mají význam

6. úkol – co obojživelníky nejvíc ohrožuje

ohrožení	jak se jim dá pomoci

7. úkol – čím se liší hadi od ještěrů

	←		→	
		mají alespoň základy končetin		
		nemají končetiny		
		svlékají kůži vcelku		
		svlékají kůži po částech		
		mají pohyblivá víčka (mohou mrkat)		
		nemají pohyblivá víčka		
		umí odlomit ocásek		
hadi		neodlamují ocásek		**ještěři**
		břišní šupiny jsou široké přes celé břicho		
		břišní šupiny jsou drobné		
		ZÁSTUPCI		
		slepýš		
		zmije		
		užovka		
		ještěrka		

8. úkol – význam plazů v krajině

9. úkol – čím jsou plazi ohroženi

ohrožení	jak se jim dá pomoci

10. úkol – rozdíly mezi zmijí a užovkou

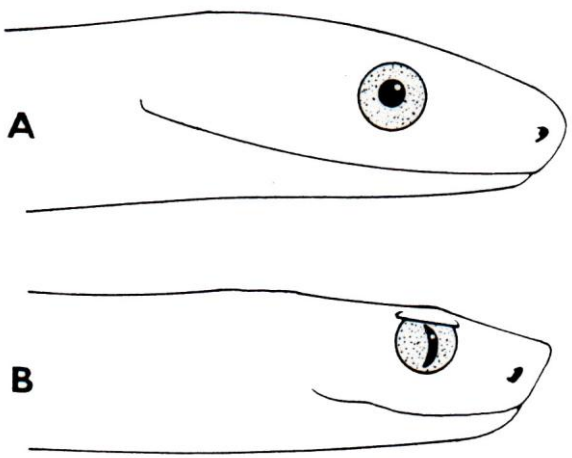

120. Rozdíly mezi užovkou a zmijí [schéma I]: A — profil hlavy užovky, B — profil hlavy zmije.

Rozdíly vyplývající z obrázku:

-
-

Další rozdíly:

-
-
-
-

11. úkol – Plazi a obojživelníci ve Vraném nad Vltavou a v jeho okolí

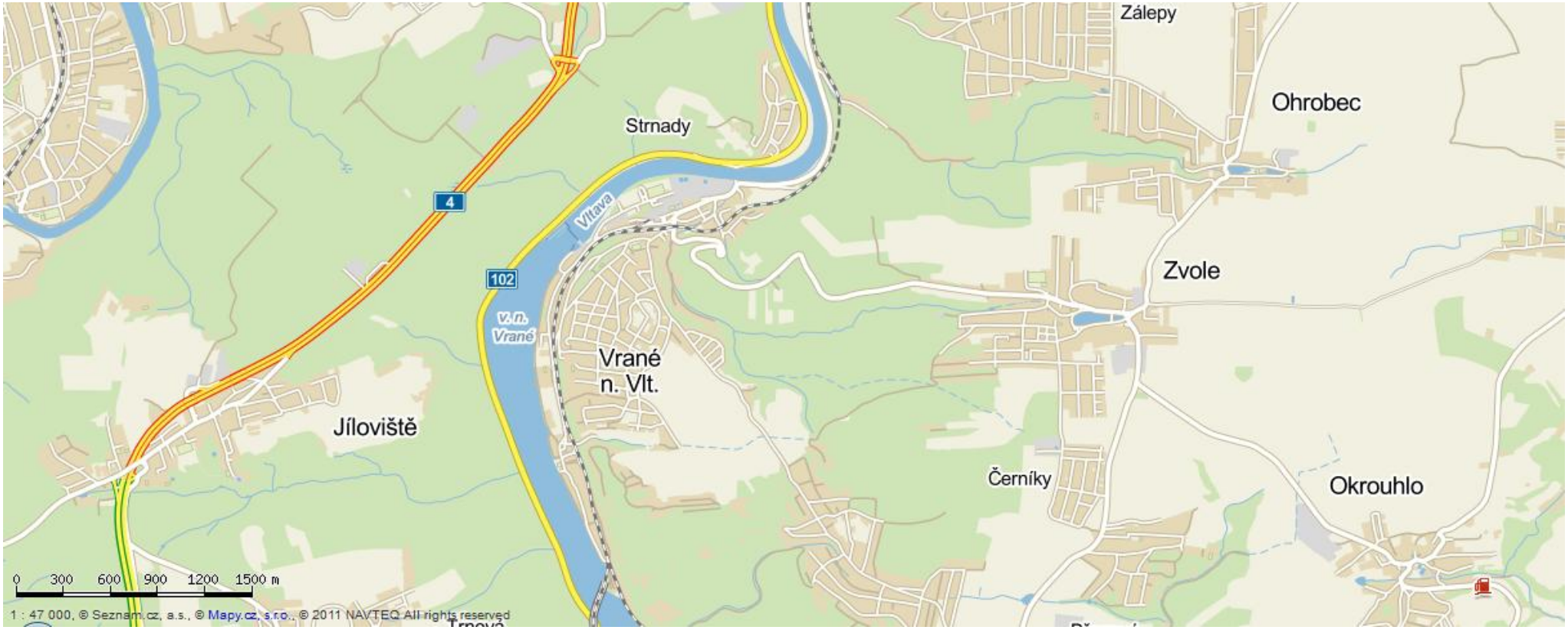